Liczba - Sierotka

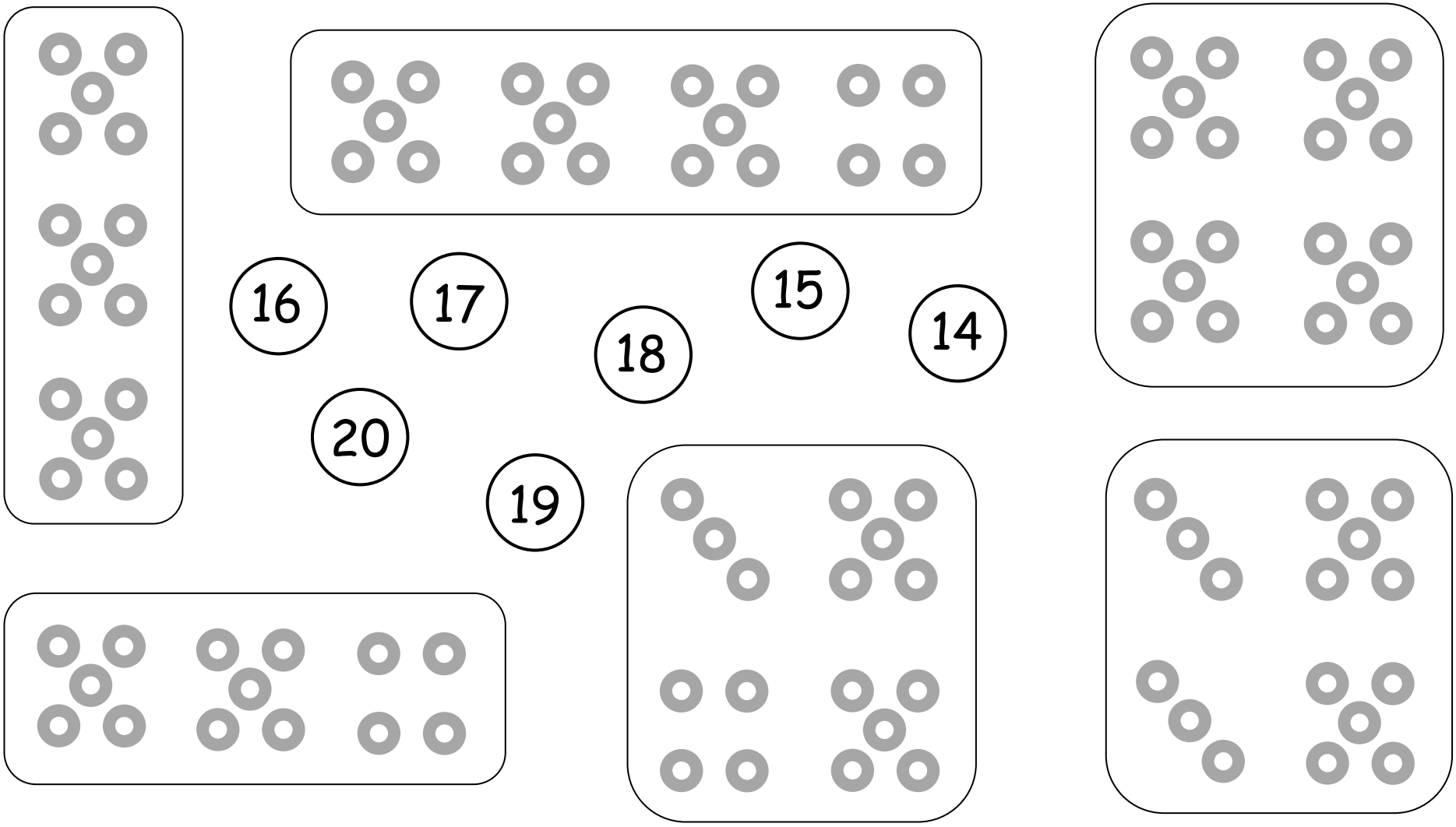

Połącz każdy zbiór z liczbą, która wskazuje, ile ma on elementów. Która liczba nie pasuje do żadnego zbioru?

Copyright©SuperKid.pl